Alle 320 kinderen van basisschool De Petteflet
gaan naar de speeltuin.
25% gaat eerst naar de glijbaan, 20% daarvan is jongen.
Hoeveel jongens gaan er naar de glijbaan?
_____ jongens

Gebruik de balken om de som te tekenen:

Gebruik de cirkels om de som te tekenen:

In de supermarkt liggen 560 stuks fruit.
50% daarvan zijn citrusvruchten. 15% hiervan is in de aanbieding. Hoeveel citrusvruchten zijn in de aanbieding?
_____ citrusvruchten

Gebruik de balken om de som te tekenen:

Gebruik de cirkels om de som te tekenen:

In de la van het bureau liggen 220 gekleurde stickers.
30% daarvan zijn blauwe stickers. Daarvan is 50% rond.
Hoeveel ronde, blauwe stickers liggen in de las?
_____ stickers

Gebruik de balken om de som te tekenen:

Gebruik de cirkels om de som te tekenen:

In de winkel liggen 280 pennen.
10% daarvan zijn fijnschrijvers.
Daarvan is de helft een rode fijnschrijver.
Hoeveel rode fijnschrijvers zijn er?
_____ rode fijnschrijvers

Gebruik de balken om de som te tekenen:

Gebruik de cirkels om de som te tekenen:

Op De Regenboog zitten 560 kinderen. 50% zit in de bovenbouw. Hiervan zit de helft in groep 8. Hoeveel kinderen zitten er in de overige groepen?
_____ kinderen

Gebruik de balken om de som te tekenen:

Gebruik de cirkels om de som te tekenen:

In de winkel liggen nog 180 rode wijnballen. De helft van de wijnballen is rood, 20% is geel en de rest is blauw. Hoeveel blauwe wijnballen zijn er?
_____ blauwe wijnballen

Gebruik de balken om de som te tekenen:

Gebruik de cirkels om de som te tekenen:

250 bloembollen:

10% geel _____

25% rood _____

35% roze _____

30% oranje _____

Gebruik de balken om de som te tekenen:

Gebruik de cirkels om de som te tekenen:

350 spijkerbroeken:

15% zwart _____

30% blauw _____

15% licht blauw _____

40% stonewashed _____

Gebruik de balken om de som te tekenen:

Gebruik de cirkels om de som te tekenen:

800 games:

25% Xbox _____

47,5% Playstation 4 _____

12,5% Playstation 3 _____

15% PC games _____

Gebruik de balken om de som te tekenen:

Gebruik de cirkels om de som te tekenen:

180 honden:

5% Labrador _____

25% Jack Russell _____

15% Fox Terriër _____

15% Poedel _____

40% Herdershond _____

Gebruik de balken om de som te tekenen:

Gebruik de cirkels om de som te tekenen:

Antwoorden

16 jongens
42 citrusvruchten
33 blauwe stickers
14 rode fijnschrijvers
140 kinderen
54 blauwe wijnballen

250 bloembollen:

10% geel	25
25% rood	62,5
35% roze	87,5
30% oranje	75

350 spijkerbroeken:

15% zwart	52,5
30% blauw	105
15% licht blauw	52,5
40% stonewashed	140

800 games:

25% Xbox	200
47,5% Playstation 4	380
12,5% Playstation 3	100
15% PC games	120

180 honden:

5% Labrador	9
25% Jack Russell	45
15% Fox Terriër	27
15% Poedel	27
40% Herdershond	72